Cycle 1 / Énigme 2 Les bonshommes
GS

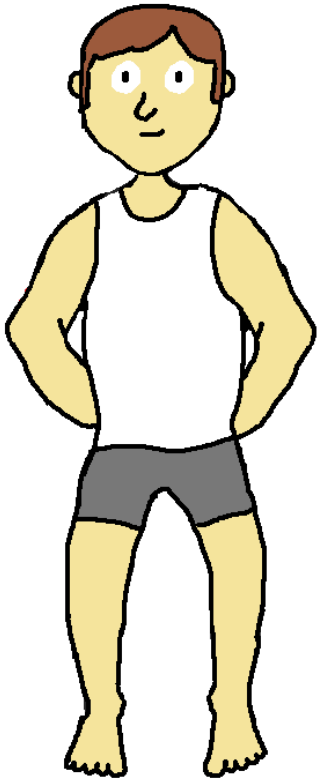

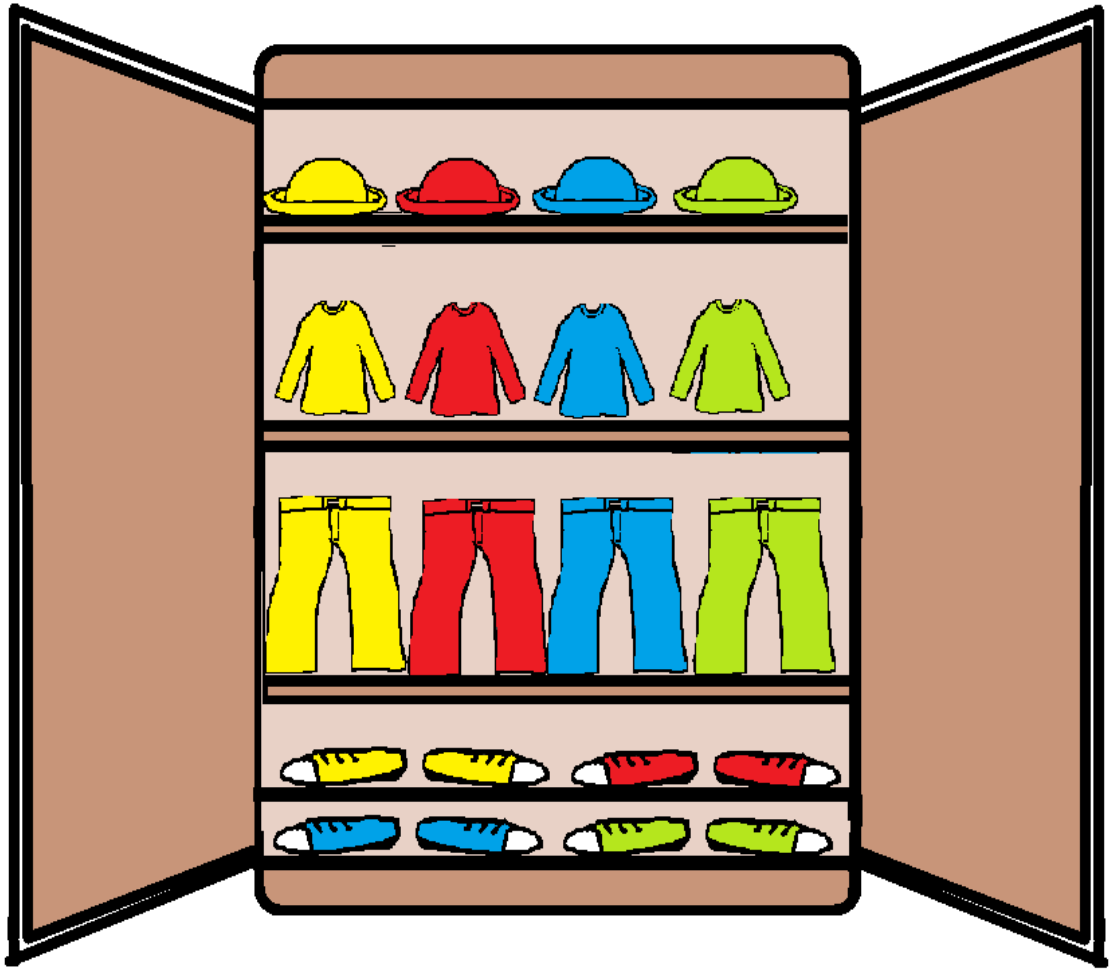

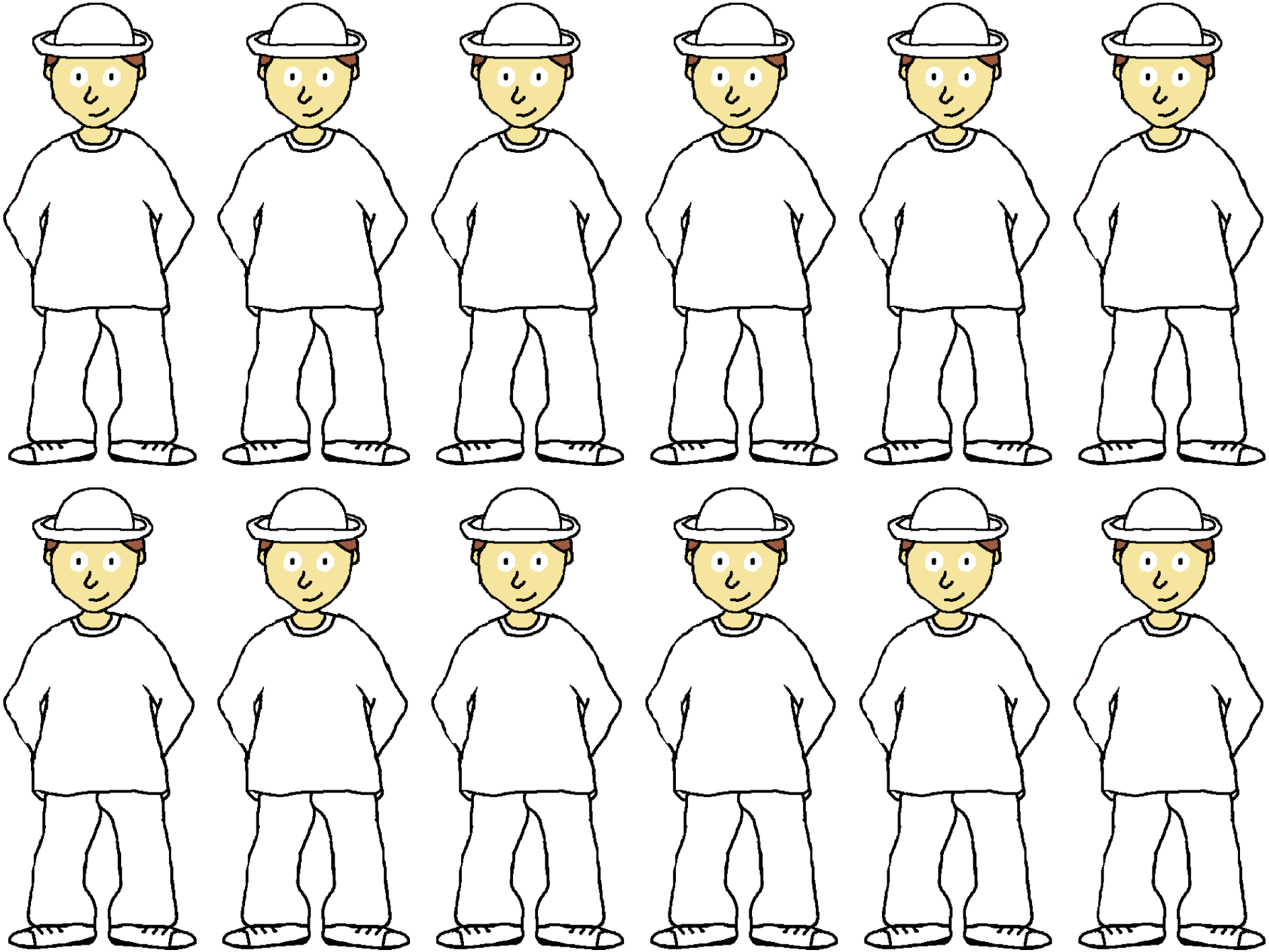

Ce bonhomme veut s'habiller.

Dans son armoire, il a 4 chapeaux : un jaune, un rouge, un bleu et un vert.
Il a 4 pulls :un jaune, un rouge, un bleu et un vert.
Il a 4 pantalons : un jaune, un rouge, un bleu et un vert.
Et 4 paires de chaussures : une jaune, une rouge, une bleue et une verte.
Trouve le maximum de façons possibles de s'habiller pour ce bonhomme.
Attention, il n'a pas le droit de mettre deux habits de la même couleur.

Donner plusieurs bonshommes ou feuilles de bonshommes par élève ou groupe.