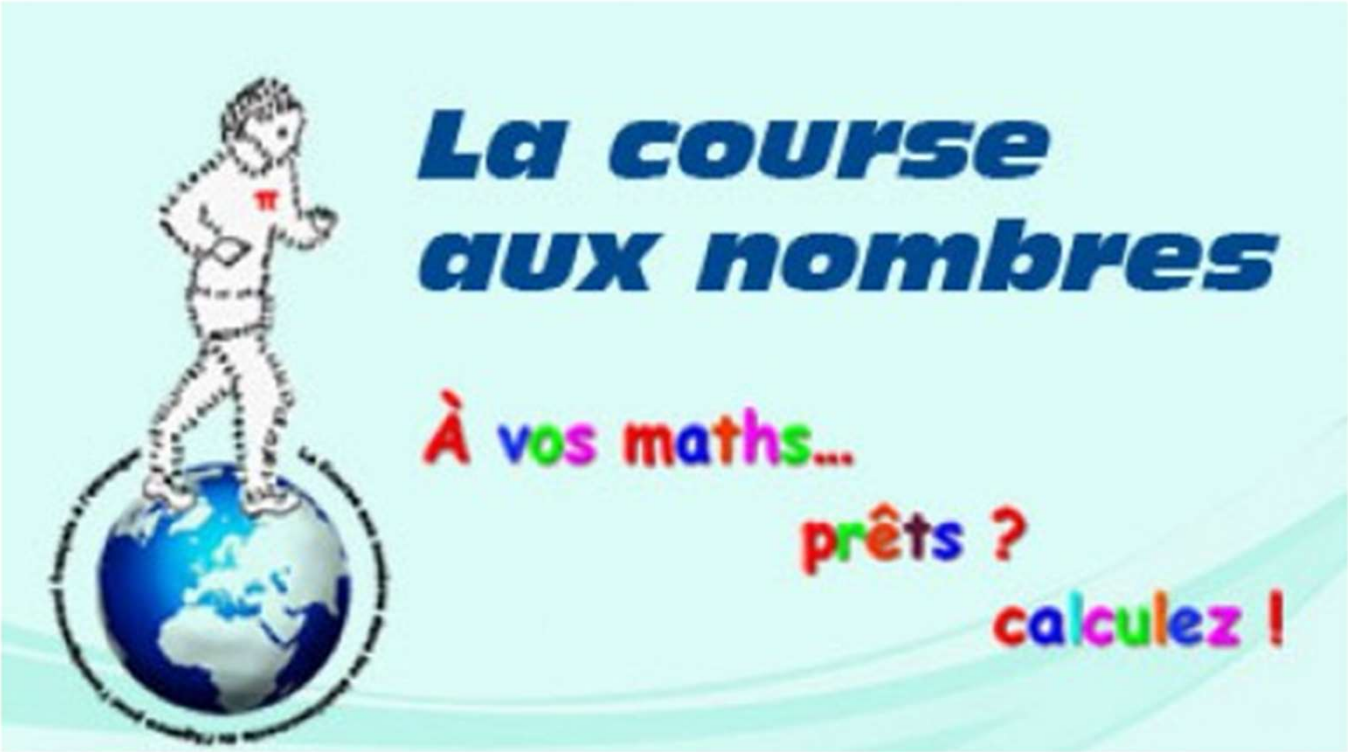

Une déclinaison départementale pour la grande section

ACADÉMIE
DE NORMANDIE
Liberté
Égalité
Fraternité

Direction des services départementaux
de l'éducation nationale
de la Manche

MATHS 50

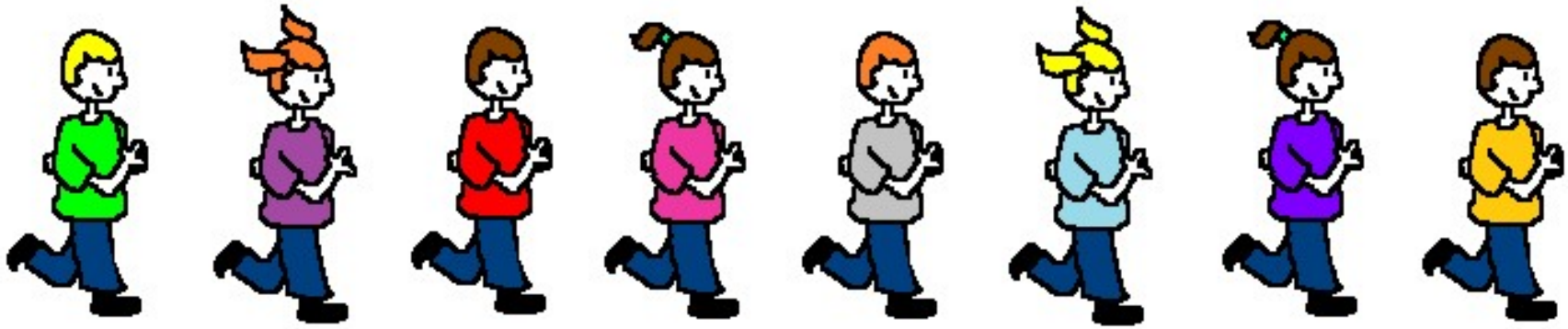

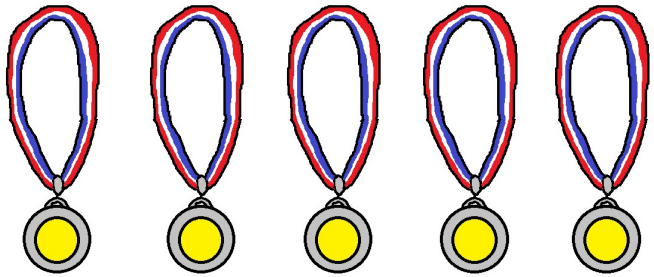

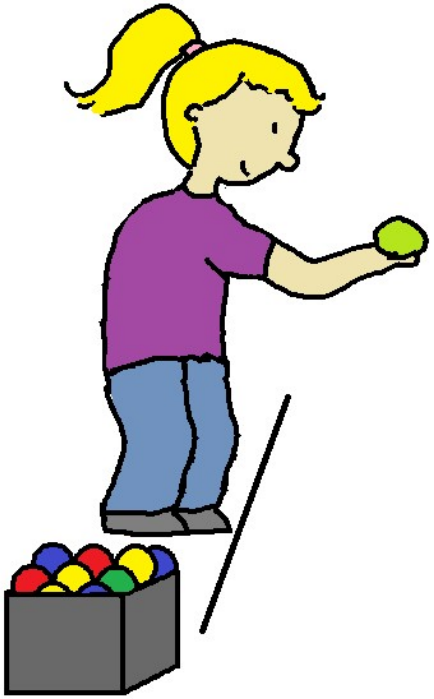

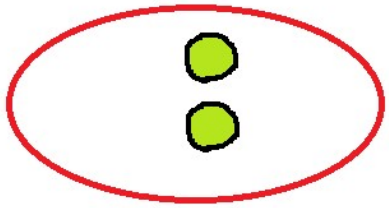

Combien de médailles manque-t-il pour récompenser chaque coureur ?

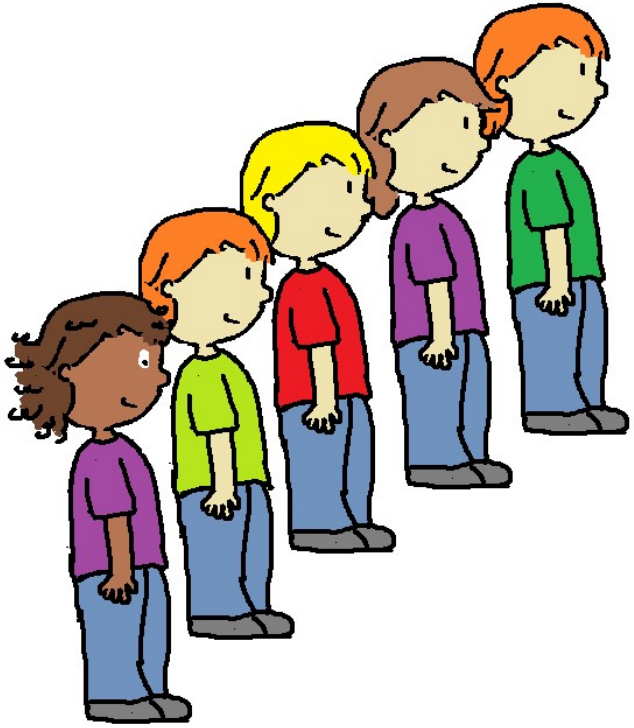

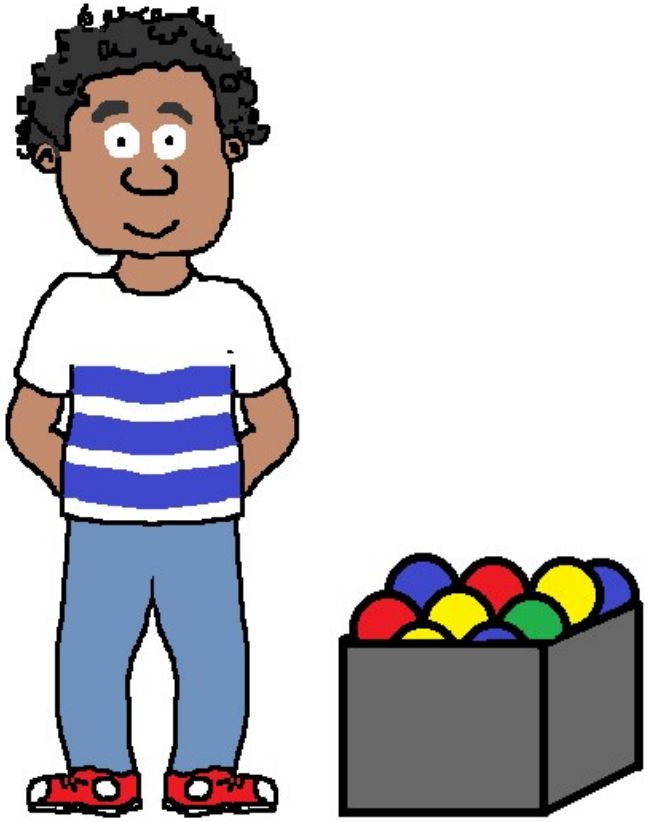

Camille lance encore 7 balles dans le cerceau.
Combien y a-t-il de balles maintenant dans le cerceau ?

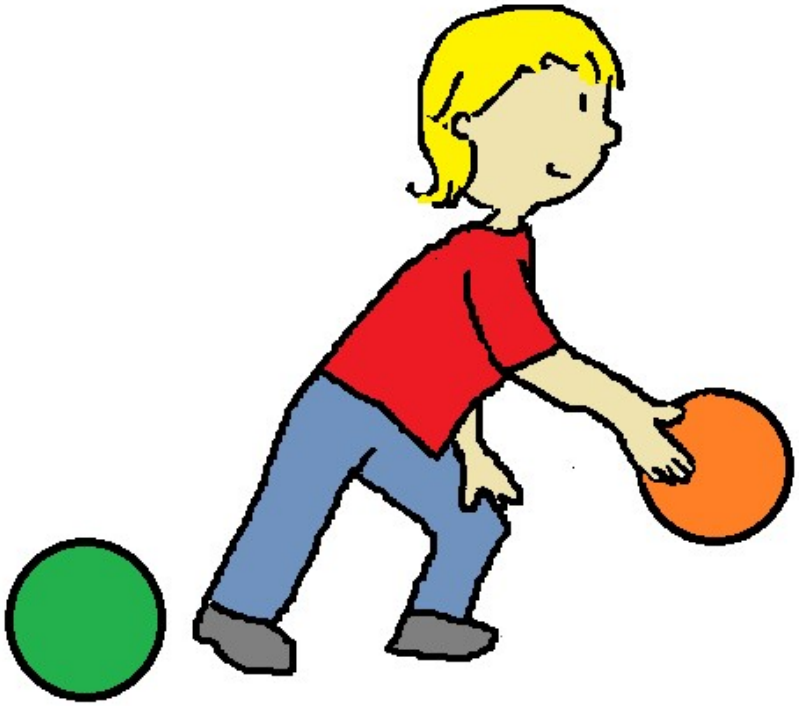

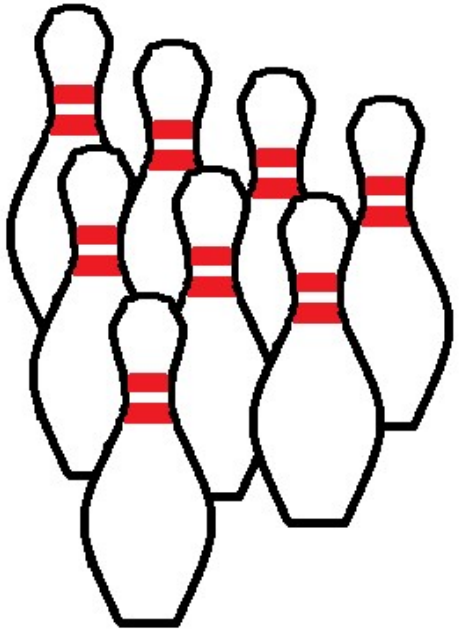

Les élèves veulent s’entraîner à lancer loin.
De combien de balles le maître a-t-il besoin pour donner 2 balles à chacun de ses élèves ?

Si Camille fait tomber 4 quilles au premier lancer et encore 2 quilles au deuxième lancer.
Combien de quilles seront encore debout après ses 2 lancers ?