Préconisations :

Pour les premiers niveaux, l'enfant doit choisir une des pièces et valider par la manipulation.

Prévoir le matériel plastifié ou non, en couleurs ou non. Ce matériel doit être préparé à l'avance.

Énigme « le puzzle géométrique » - niveau 1

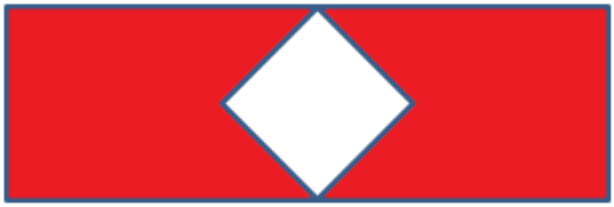

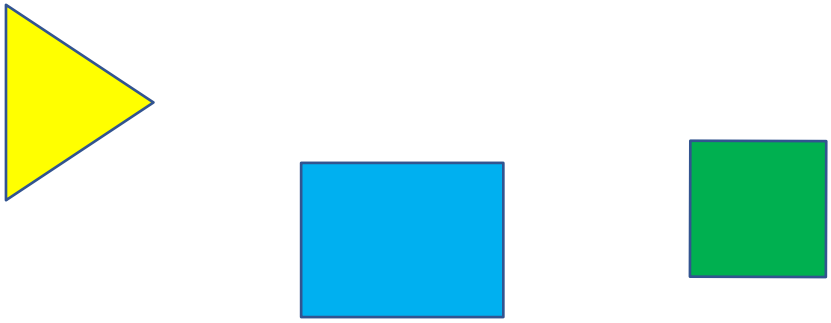

Semaine des mathématiques 2020
La balade mathématique

Voici un puzzle.
Il manque une pièce. Laquelle ?

Enigme « le puzzle géométrique » - niveau 1 bis

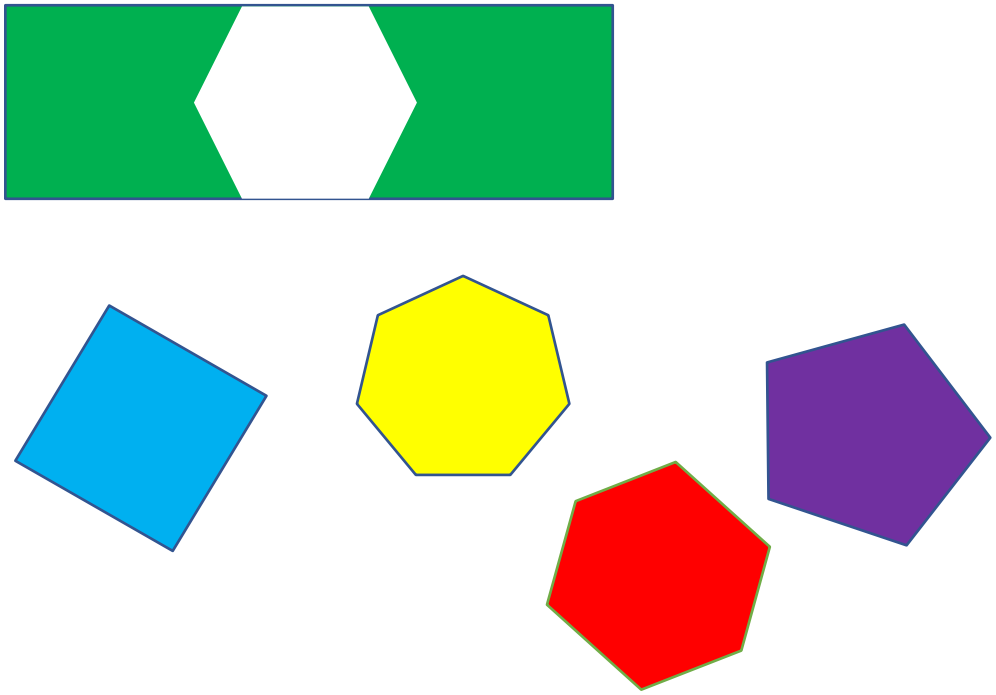

Semaine des mathématiques 2020
La balade mathématique

Voici un puzzle.
Il manque une pièce. Laquelle ?

Énigme « le puzzle géométrique » - niveau 2

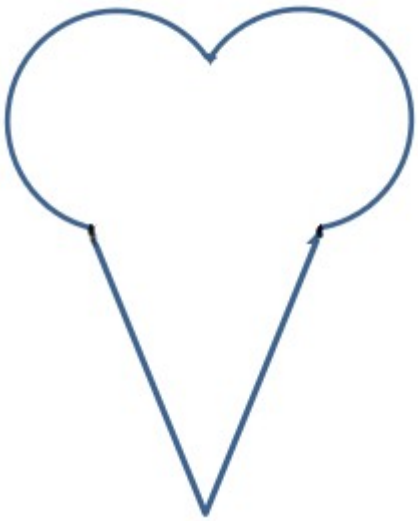

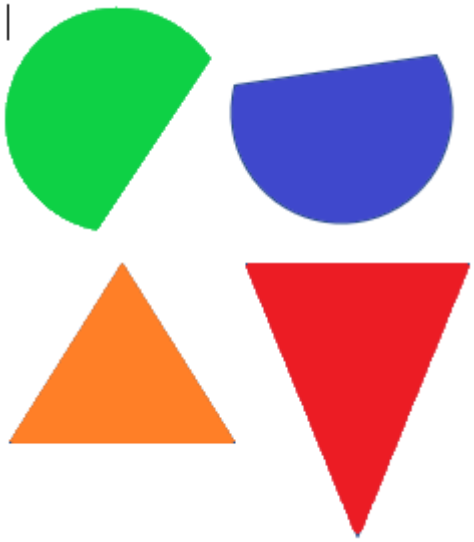

Semaine des mathématiques 2020
La balade mathématique

Voici une glace.
Reconstitue-la avec les formes données.

Énigme « le puzzle géométrique » - niveau 3
Semaine des mathématiques 2020
La balade mathématique

Voici un puzzle. Refais-le en utilisant les 3 triangles proposés.

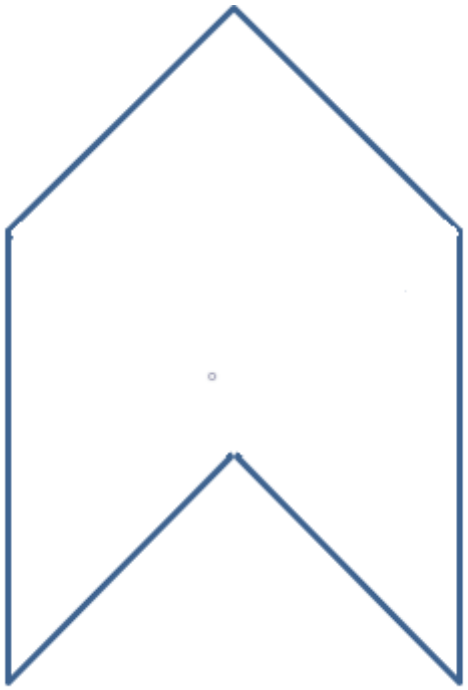

Voici les formes

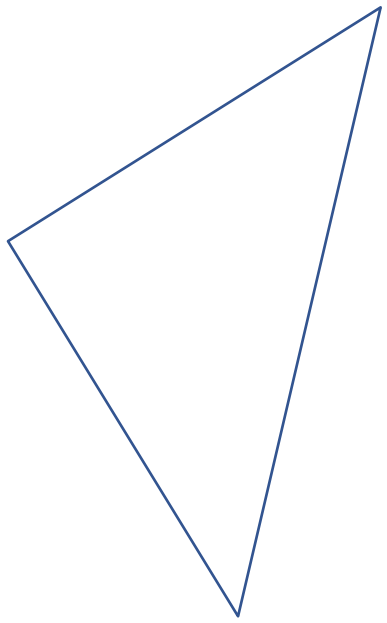

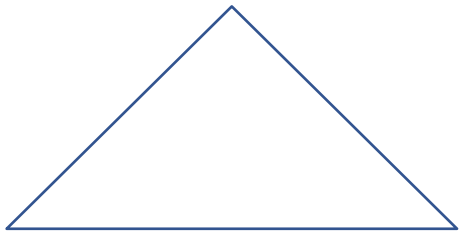

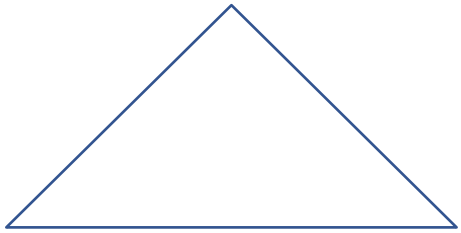

Énigme « le puzzle géométrique » - niveau 4
Semaine des mathématiques 2020
La balade mathématique

Voici un puzzle. Refais-le en utilisant les formes proposées.
Trouve toutes les solutions possibles.

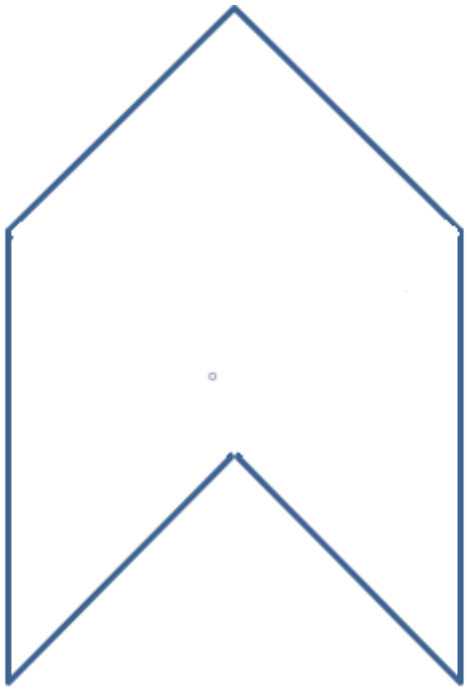

Voici les formes

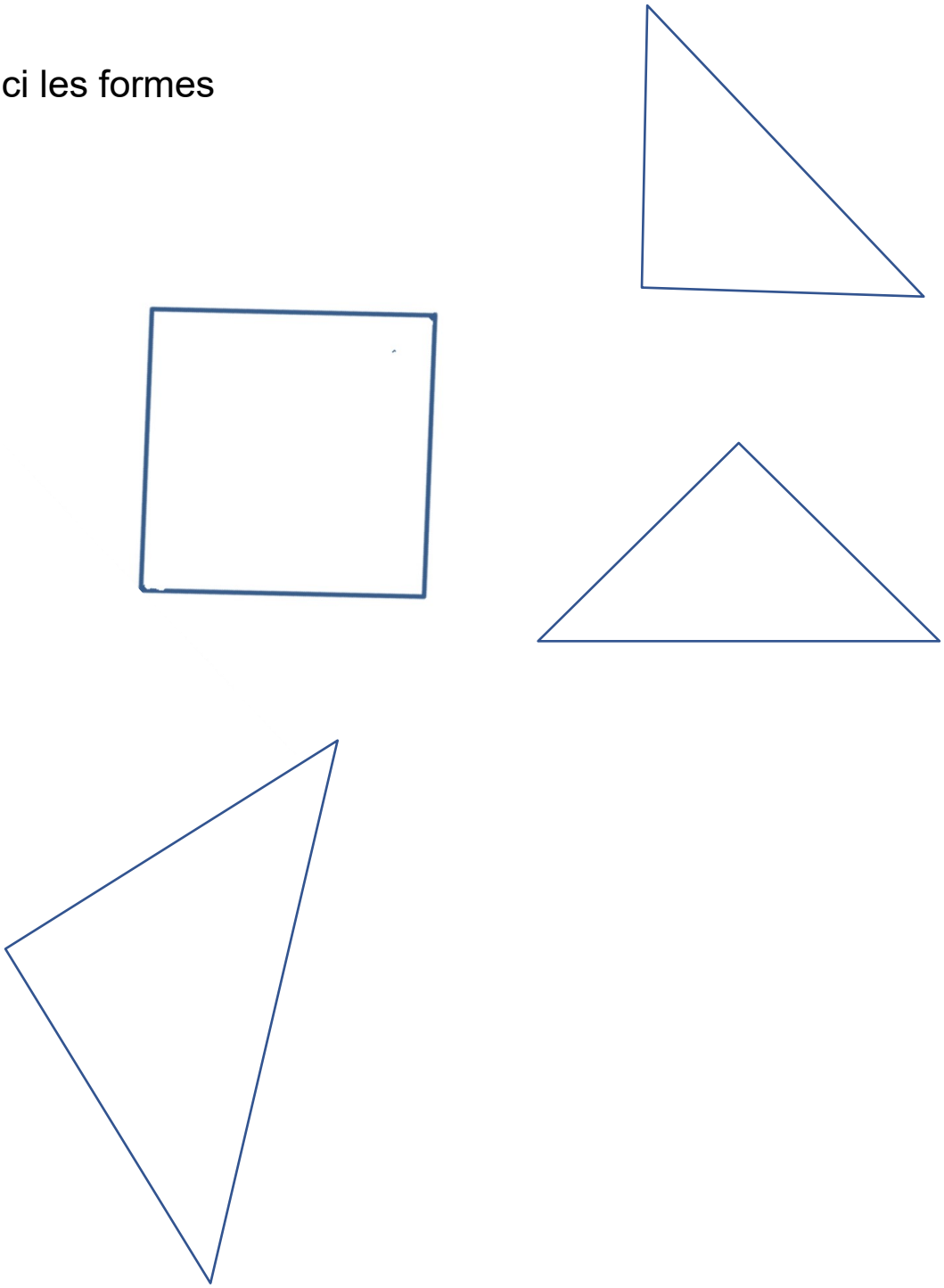

Énigme « le puzzle géométrique » - niveau 5
Semaine des mathématiques 2020
La balade mathématique

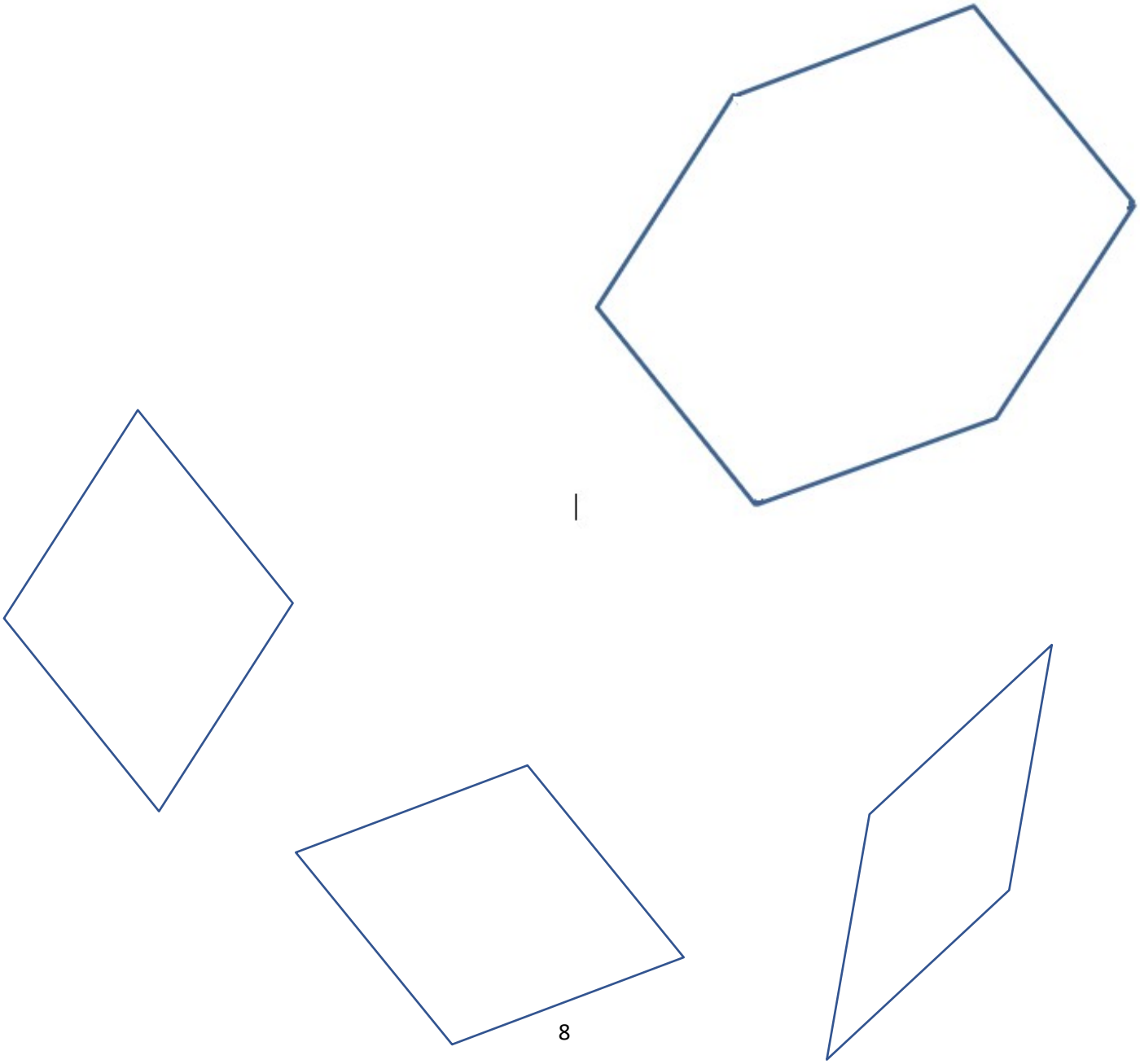

Voici un puzzle.

Réalise la figure avec les formes données.

Énigme « le puzzle géométrique » - niveau 6
Semaine des mathématiques 2020
La balade mathématique

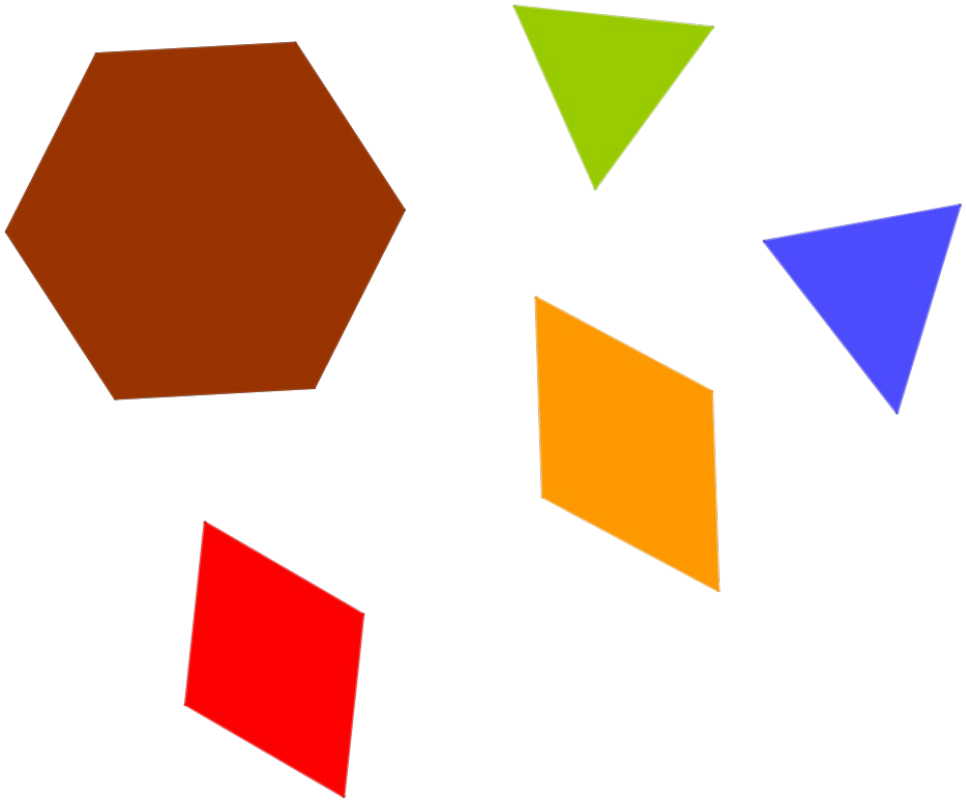

Voici un puzzle.

Réalise la figure avec les formes données.

Il est possible d'utiliser plusieurs fois les mêmes pièces.

Énigme « le puzzle géométrique » - niveau 7
Semaine des mathématiques 2020
La balade mathématique

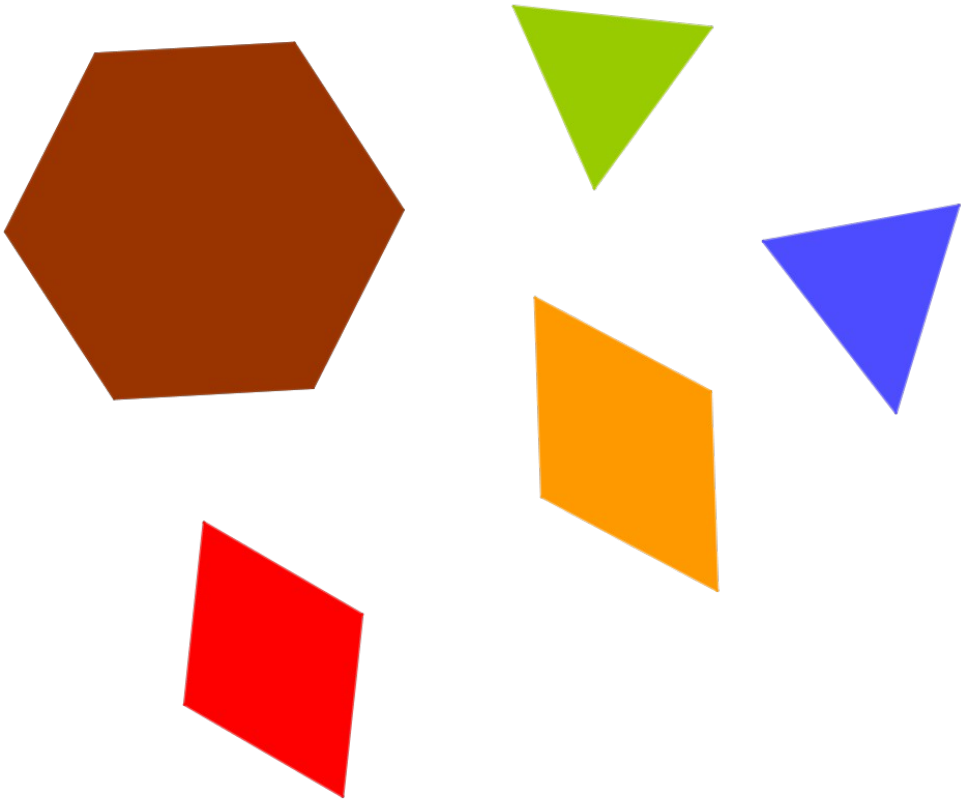

Voici un puzzle.

Réalise la figure avec le moins de formes possibles.

Il est possible d'utiliser plusieurs fois les mêmes pièces.

Enigme « le puzzle géométrique » - niveau 8
Semaine des mathématiques 2020
La balade mathématique

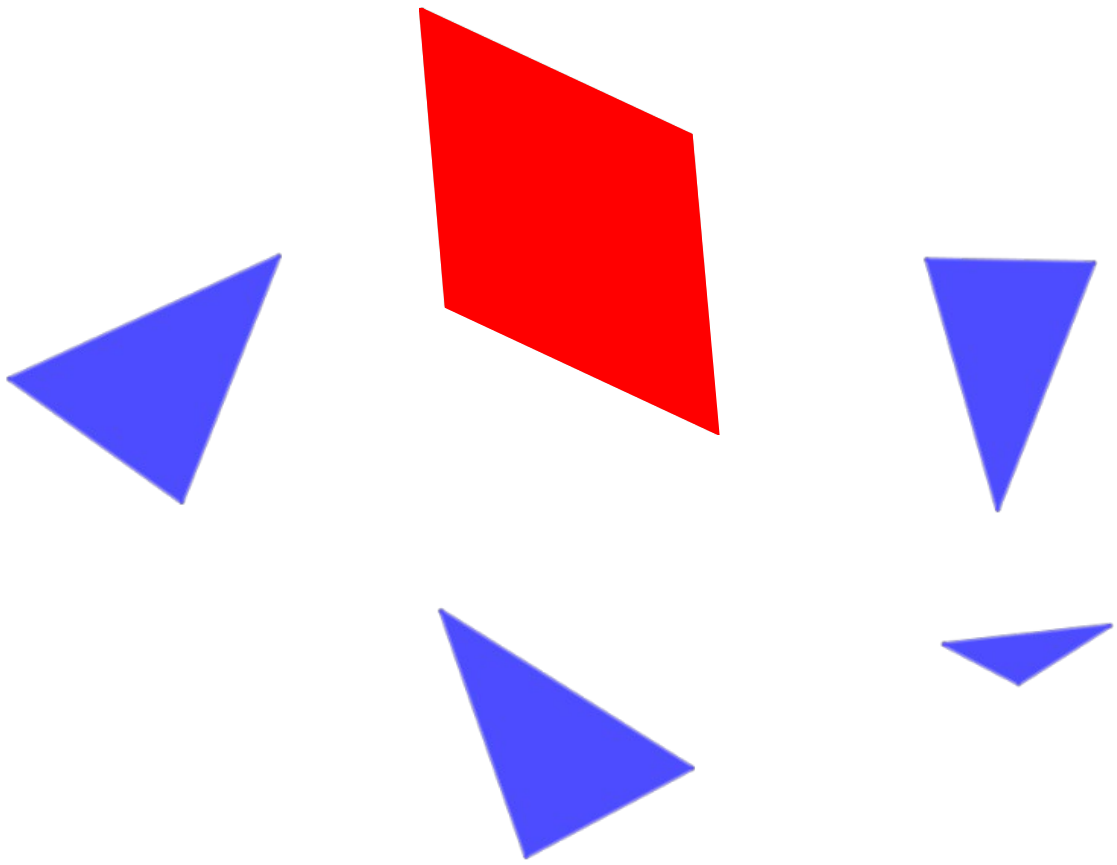

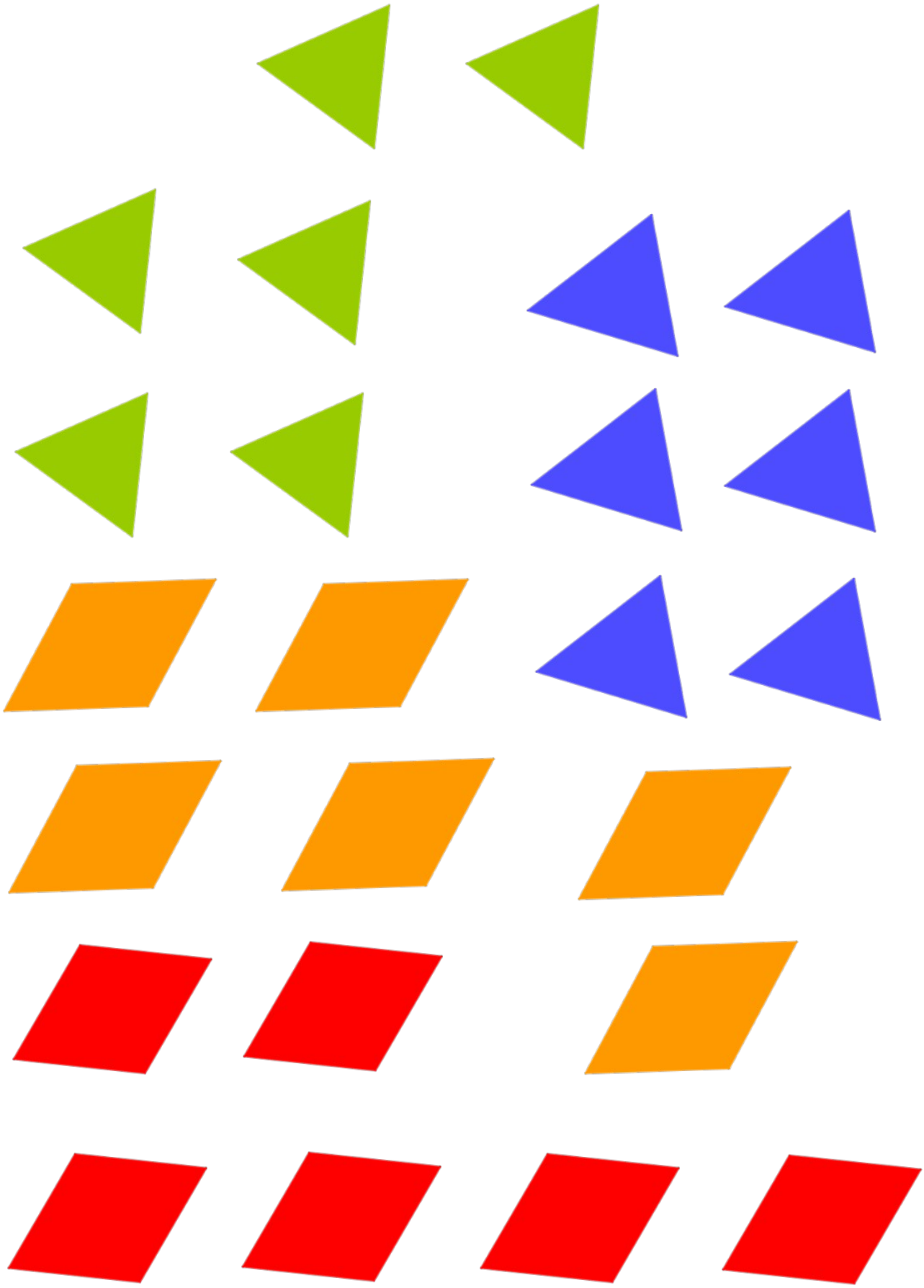

Voici un puzzle.

Reconstitue avec les 4 triangles de couleur, la forme en rouge affichée.