Énigme « Les points de vue »
Bonus – niveau A

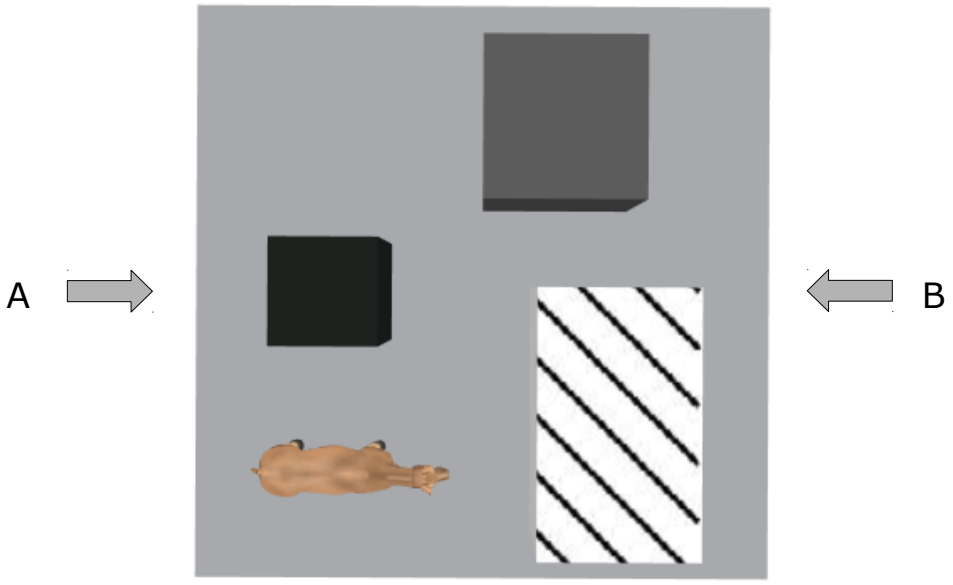

Quatre objets sont placés sur une table. Voici la photo prise de dessus :

Retrouve les photos prises à l'emplacement A et à l'emplacement B.

n°1

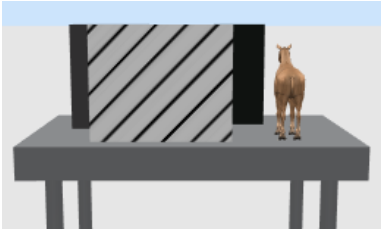

n°2

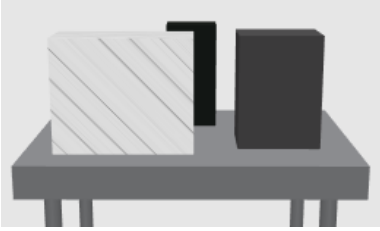

n°3

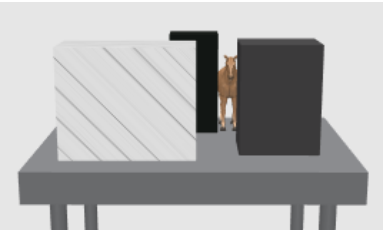

n°4

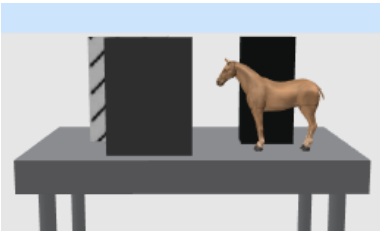

n°5

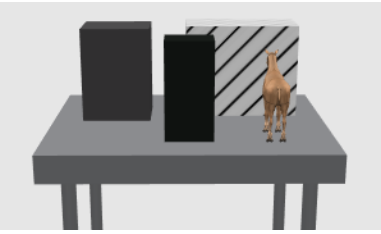

Bonus – niveau A

aide

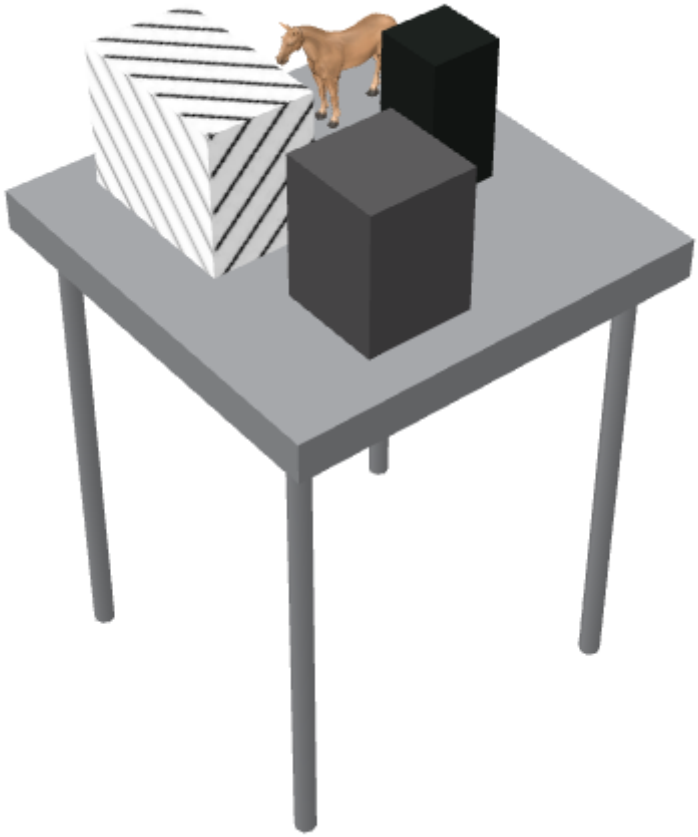

Énigme « Les points de vue »
Bonus – niveau B

Quatre objets sont placés sur une table. Voici 3 vues de côté :

A :

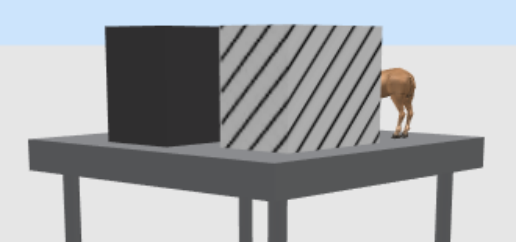

B :

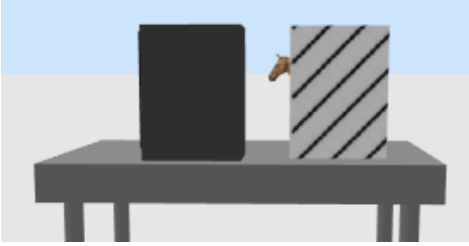

C :

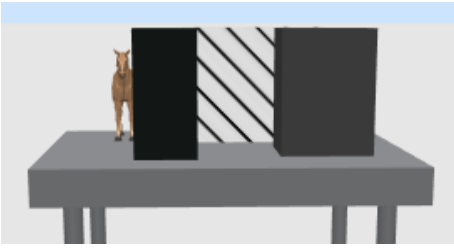

Place les quatre objets sur une table.

Matériel

pour réaliser la vue de dessus

- pour la table : une feuille A3 dont la longueur a été découpée pour faire un carré de 29,7 cm X 29,7 cm. Comme ceci :

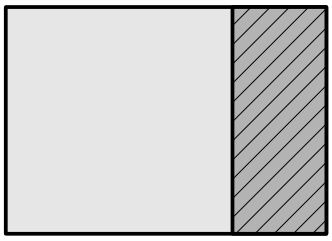

- les vues de dessus des 4 objets : (prêtes à découper)

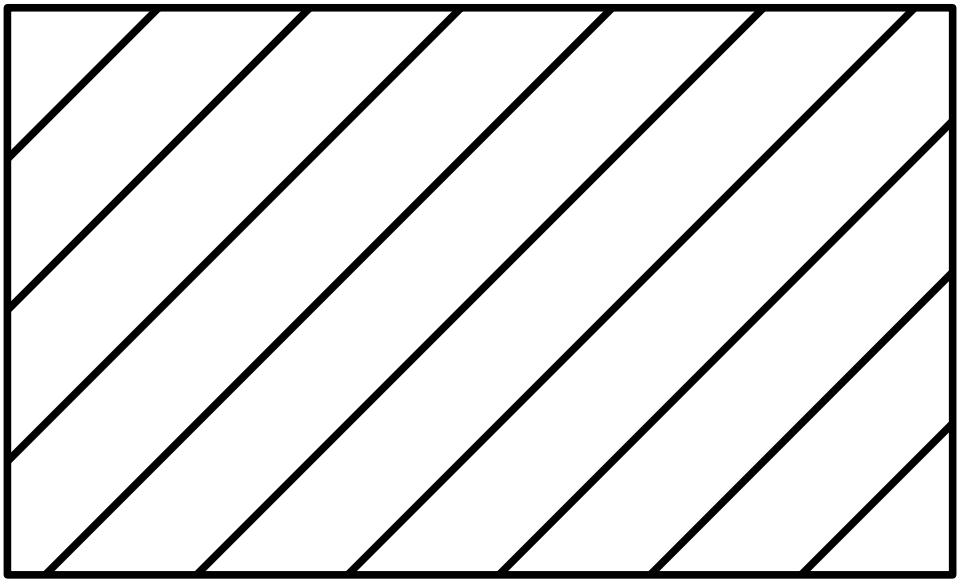

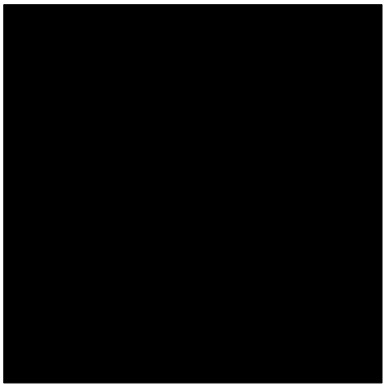

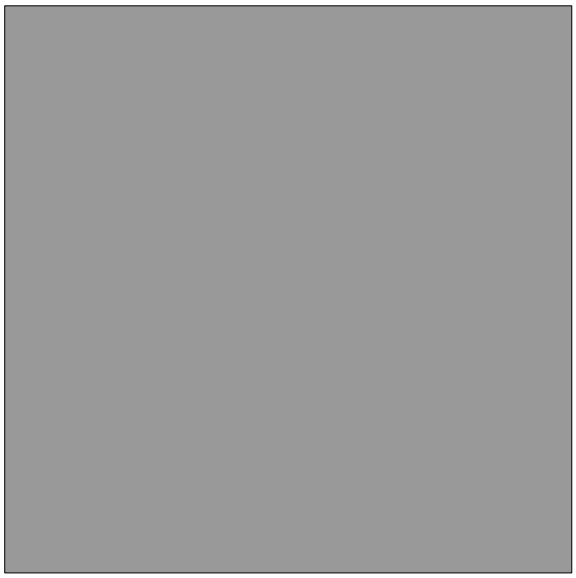

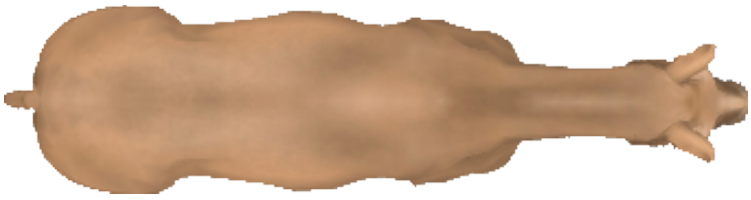

Bonus – niveau B

aide

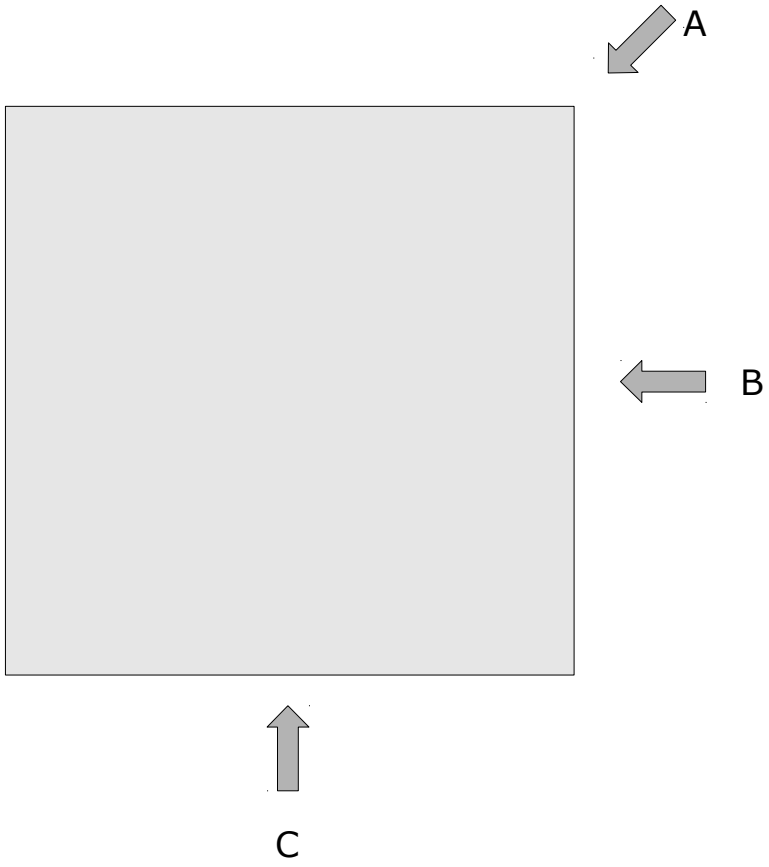

Énigme « Les points de vue » solutions

Niveau A

- emplacement A : n°5
- emplacement B : n°2

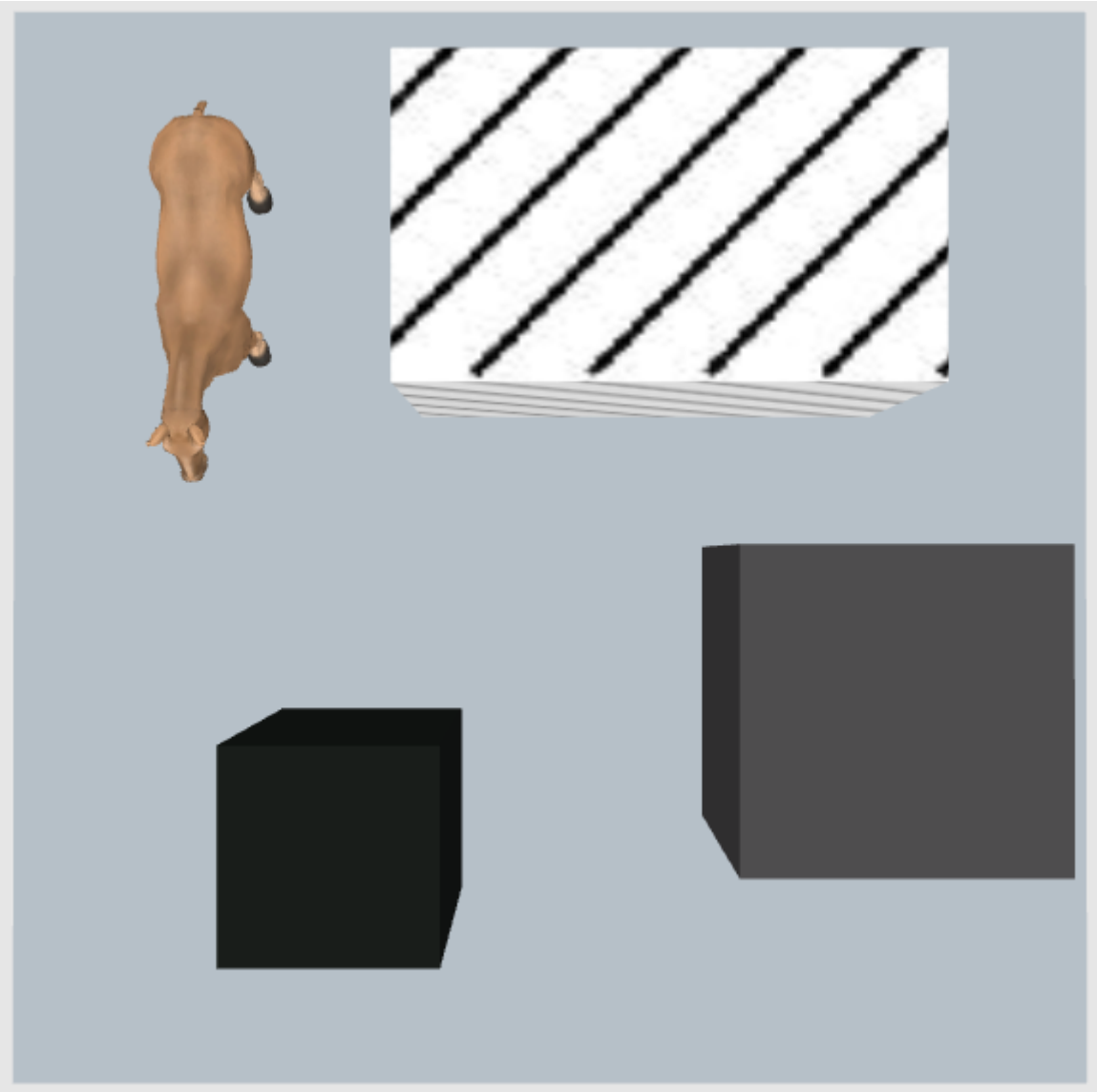

Niveau B